PHYSIK 4

OPTISCHE TÄUSCHUNGEN

Die Bilder zeigen optische Täuschungen.

Überzeuge dich mithilfe eines Lineals davon, dass die Aussagen richtig sind.

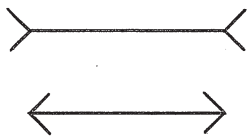	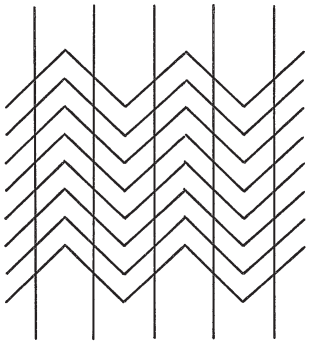	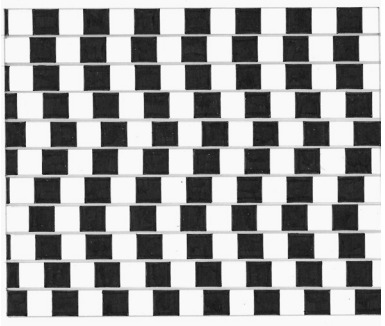
Die beiden Strecken sind gleich lang.	Die senkrechten Strecken sind parallel.	Die waagrechten Strecken sind parallel.

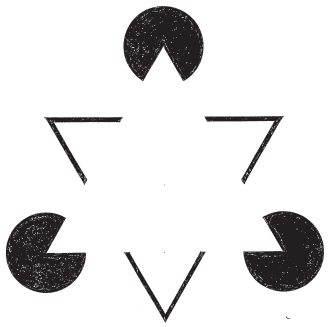	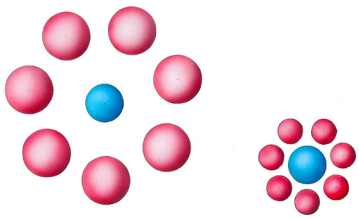	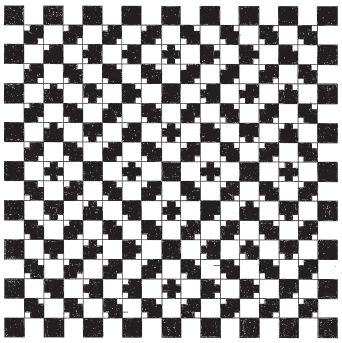
Es ist kein Dreieck gezeichnet.	Die blauen Kreise sind gleich groß.	Die Gitterlinien sind parallel.

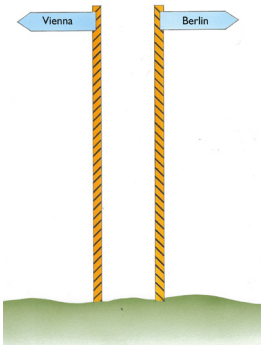	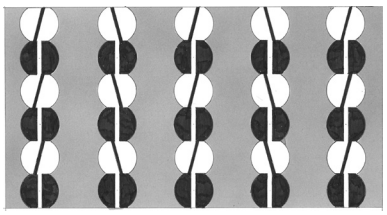	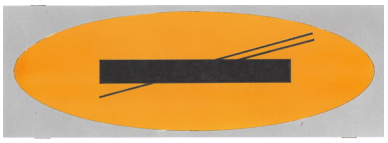
Die Wegweiser sind parallel.	Die Verbindungslinien in der Mitte stehen gerade.	Die Linie B geht durch das braune Rechteck.